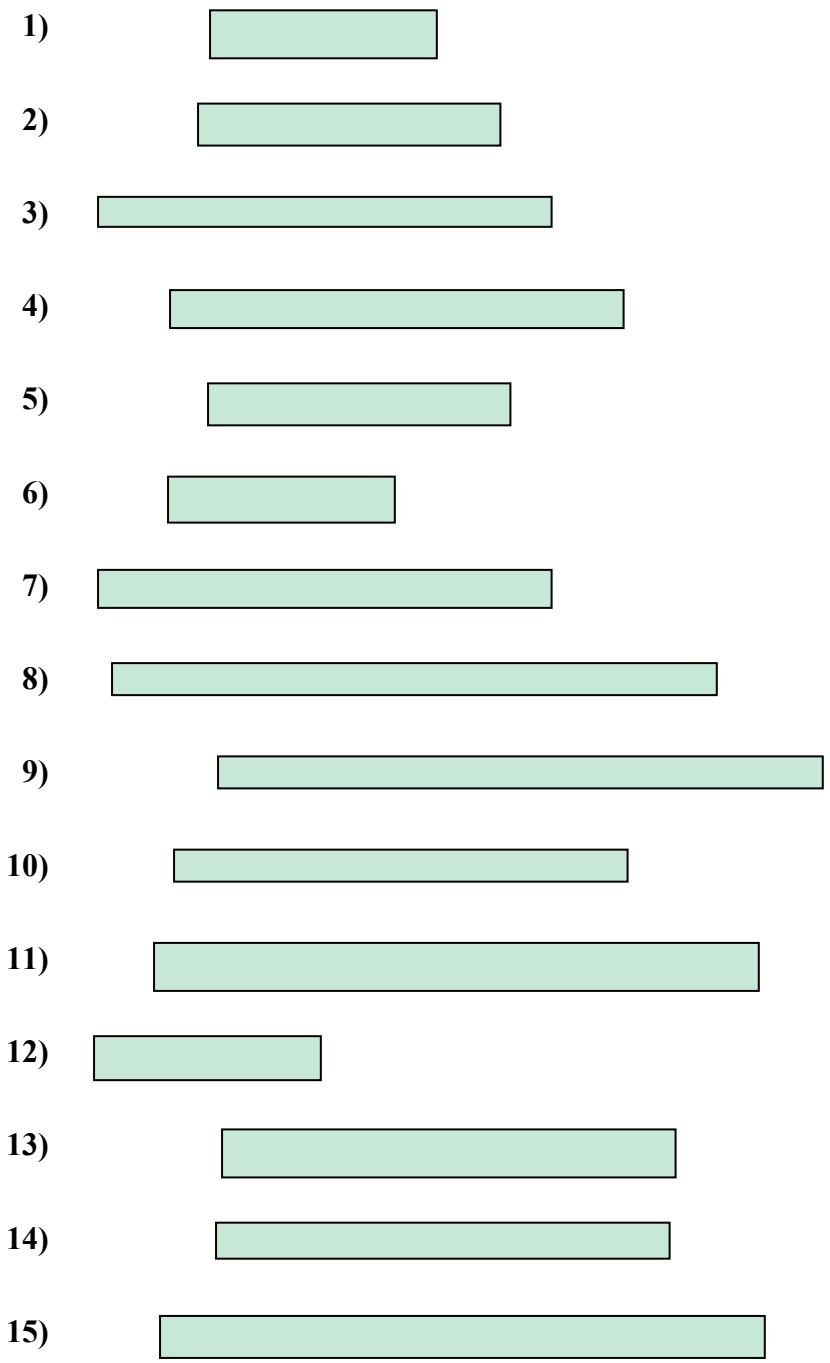

Измерьте каждую фигуру и затем сформируйте график, основанный на данной информации.

Line Plot

Ответы

1. _____
2. _____
3. _____
4. _____
5. _____
6. _____
7. _____
8. _____
9. _____
10. _____
11. _____
12. _____
13. _____
14. _____
15. _____

1-10	93	87	80	73	67	60	53	47	40	33
11-15	27	20	13	7	0					

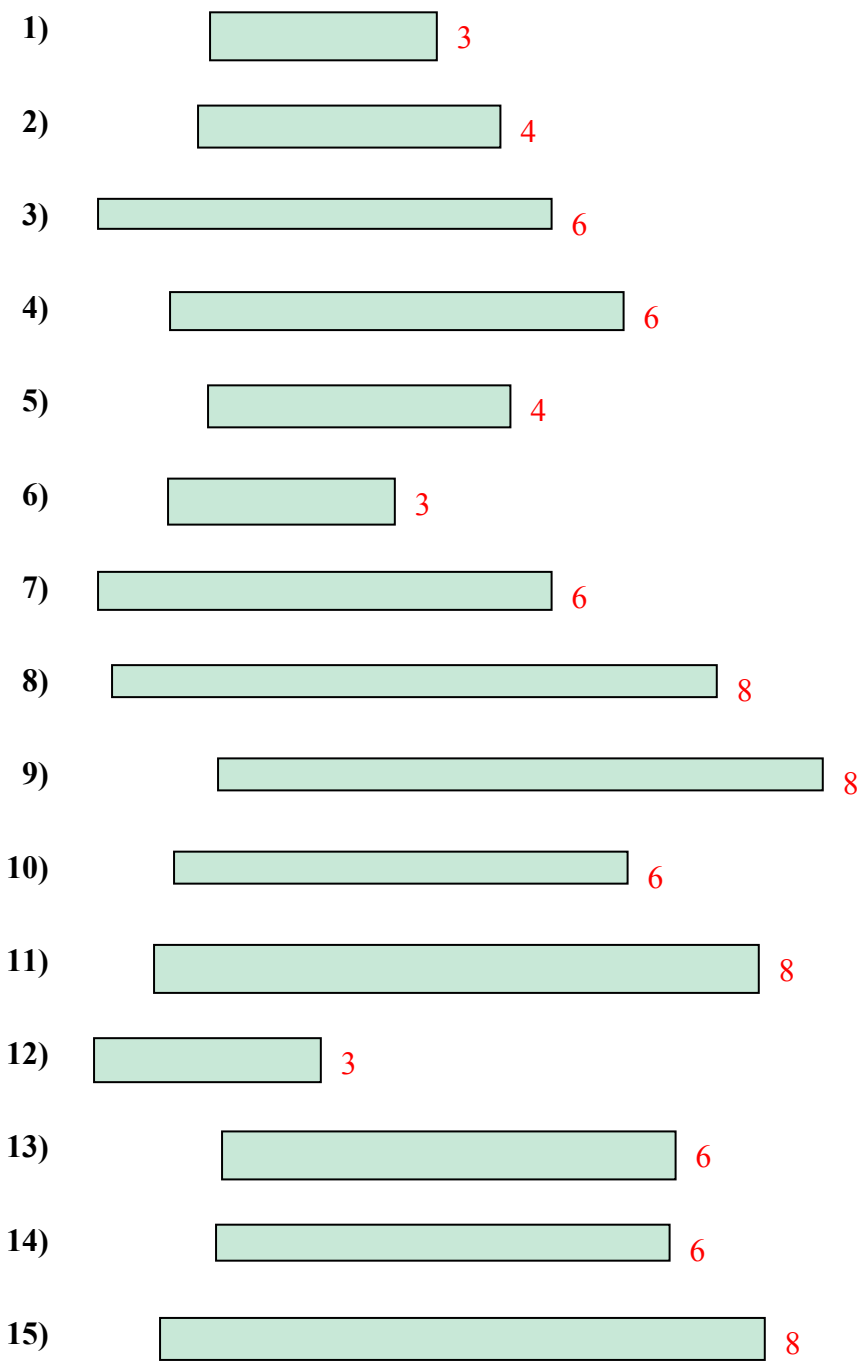

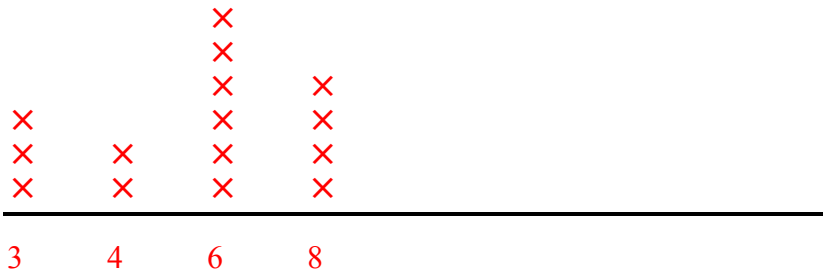

Измерьте каждую фигуру и затем сформируйте график, основанный на данной информации.

Line Plot

Ответы

1. 3
2. 4
3. 6
4. 6
5. 4
6. 3
7. 6
8. 8
9. 8
10. 6
11. 8
12. 3
13. 6
14. 6
15. 8

1-10	93	87	80	73	67	60	53	47	40	33
11-15	27	20	13	7	0					